Completar una taula de doble entrada

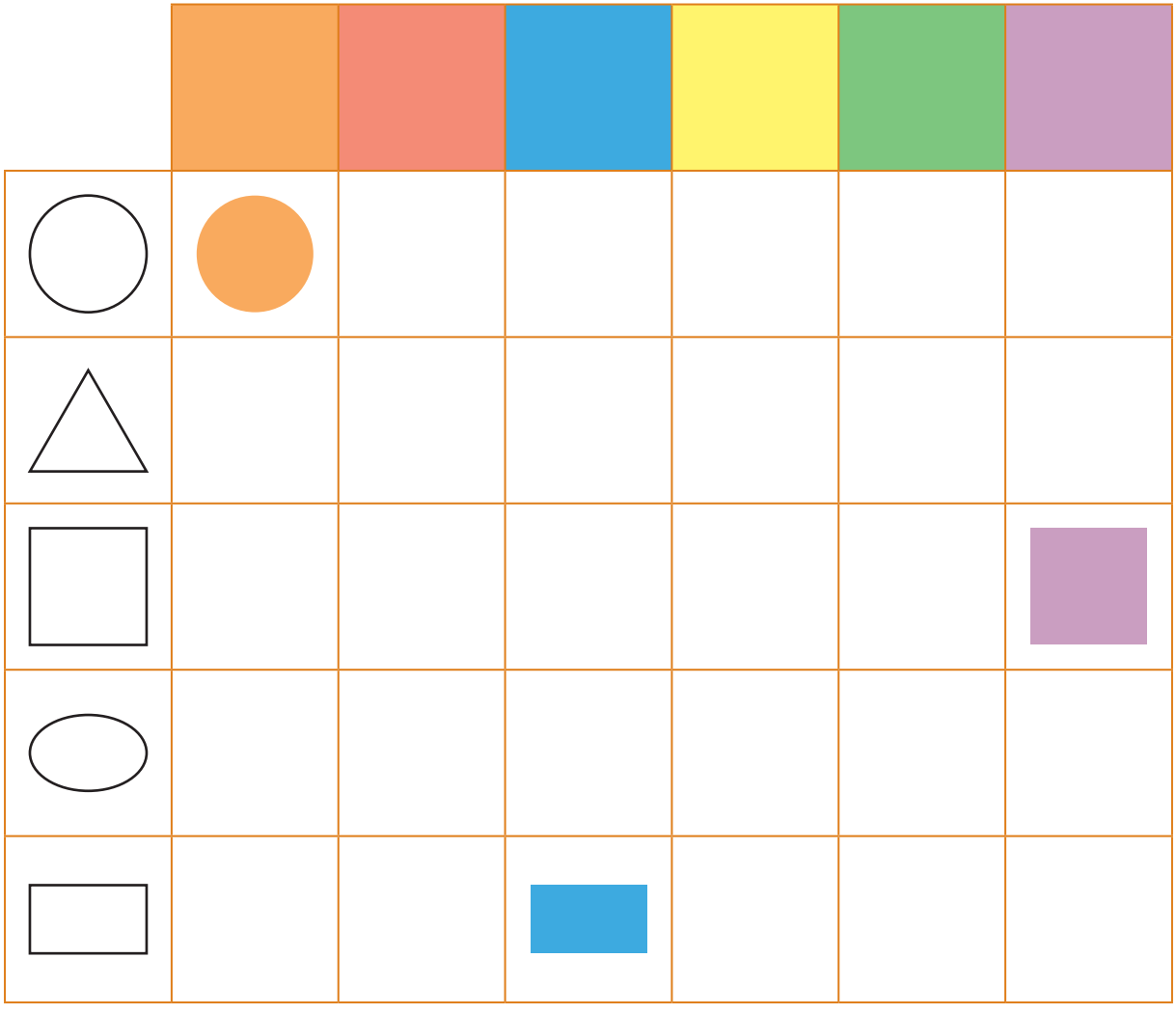

- **Completa aquesta taula de doble entrada amb la figura i el color adequats. Fixa't en els exemples:**

Ara, encercla la resposta correcta:

- Quina informació dona la columna de l'esquerra?

el tipus de quadrilàter | el tipus de cercle | el tipus de figura | el tipus de triangle

- Quina informació dona la fila de dalt de tot?

forma de la figura | color de la figura | mida de la figura | contorn de la figura